МАТЕМАТИКА 1КЛАСС

Состав числа в пределах 10.
Закрепление изученного материала.

Автор презентации
Ященко А.В.

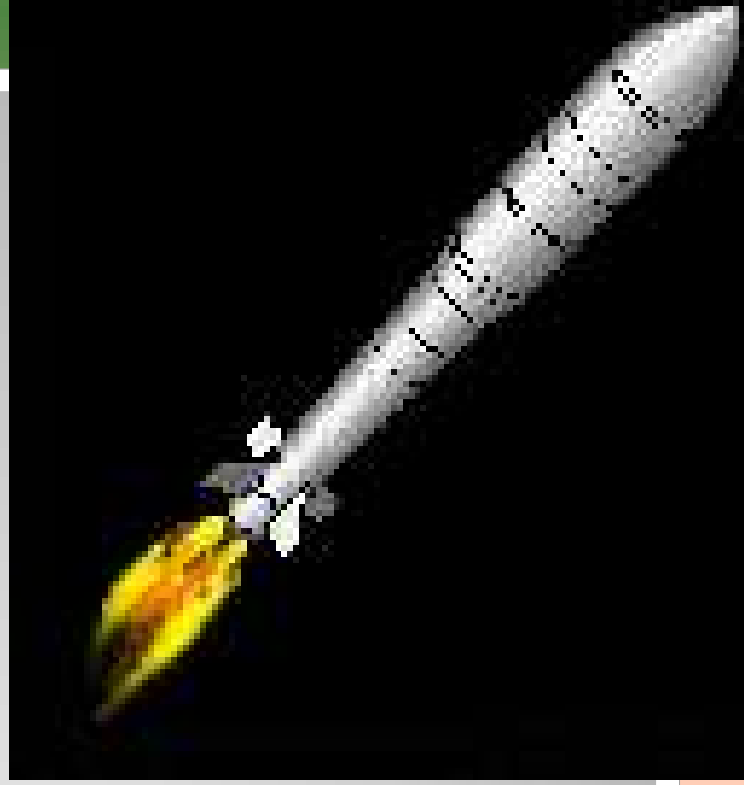

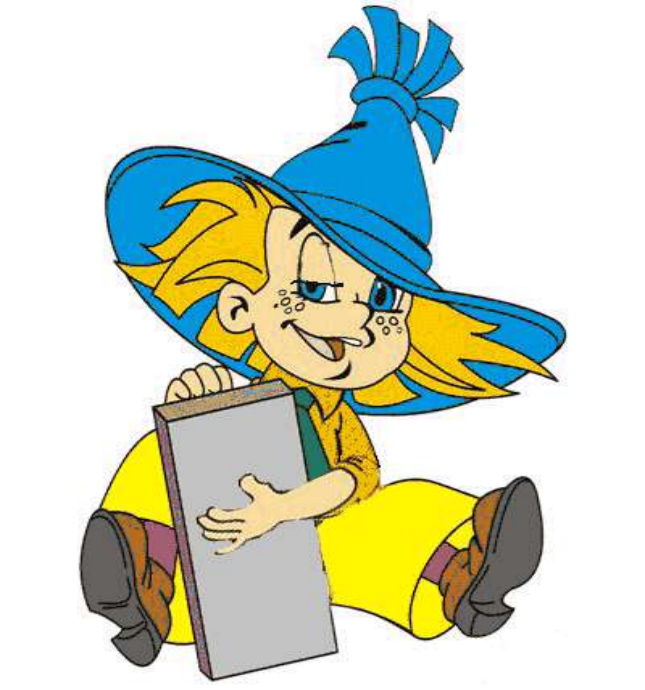

Помогите выполнить задания,чтобы Знайка взял меня на Луну.

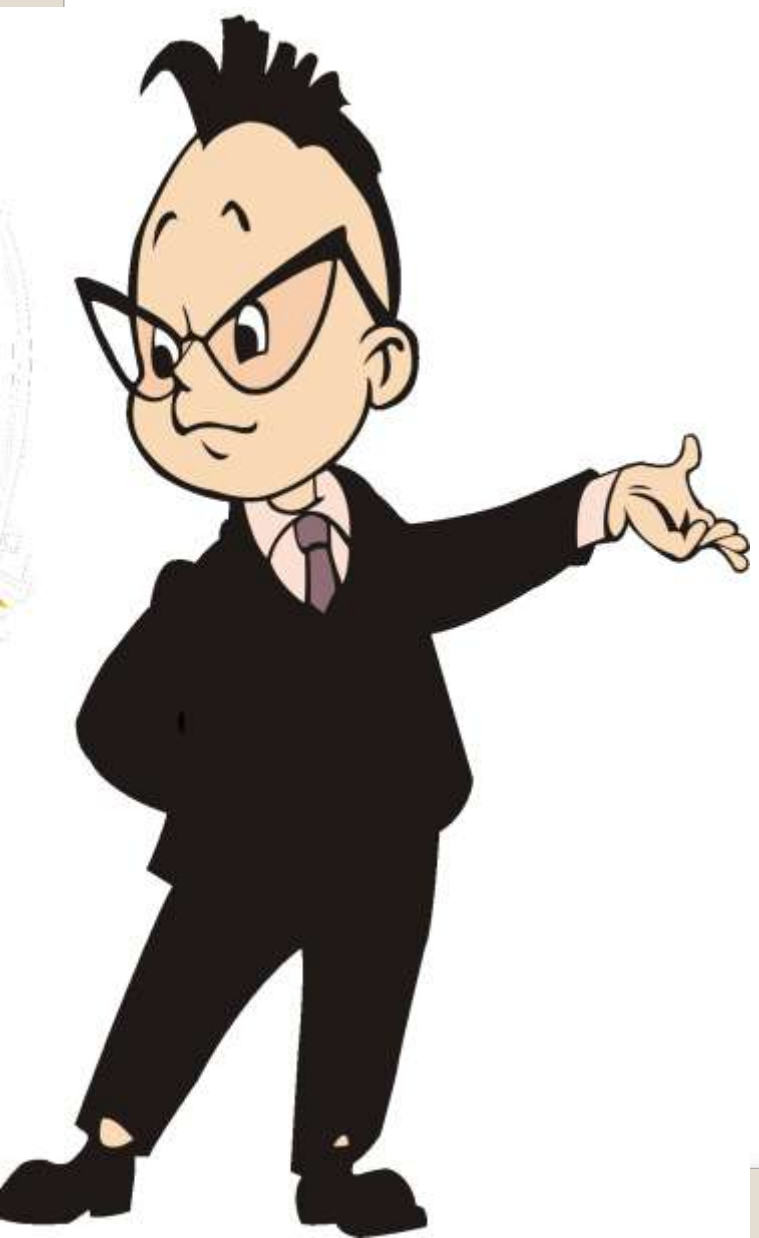

Вот тебе первое задание.

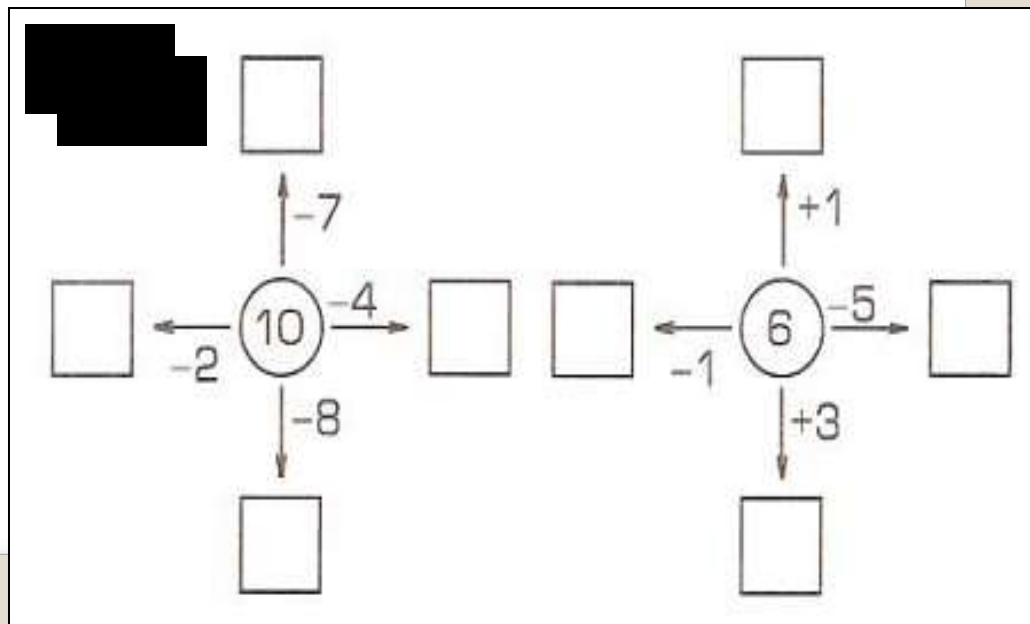

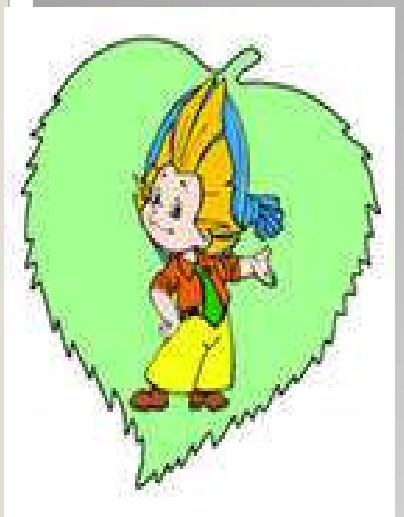

Я решил примеры. Проверьте . Правильно?

7

9

- 3

+ 3

- 2

- 4

+ 1

-5

8

10

6

7

6

1

-6

+3

4

9

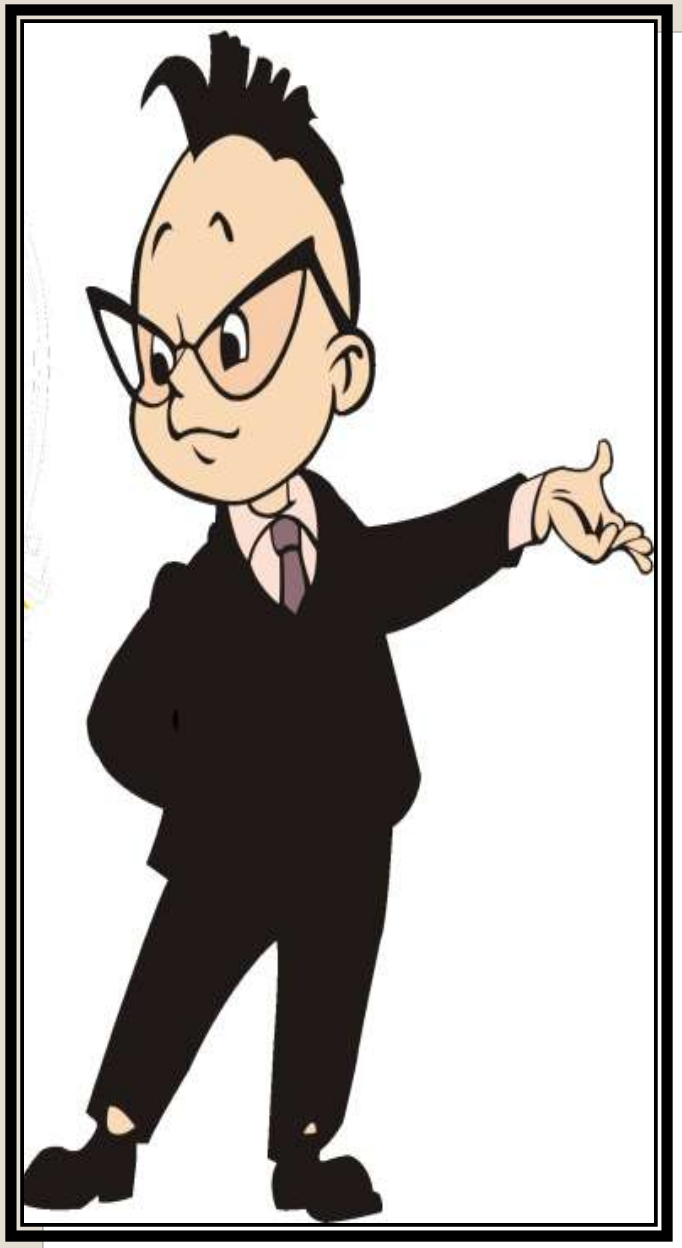

Вот тебе второе задание. Подбери к картинке верный пример.

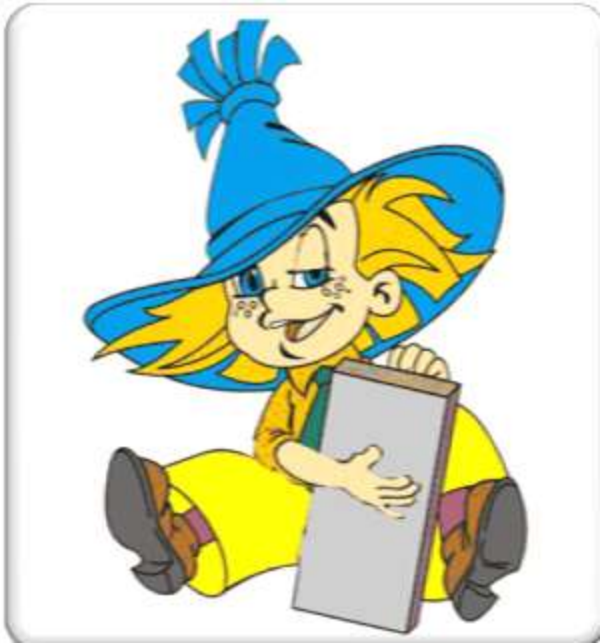

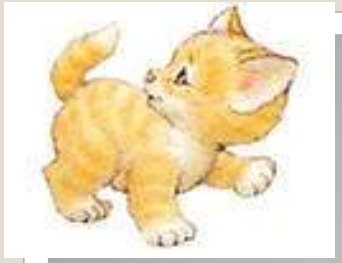
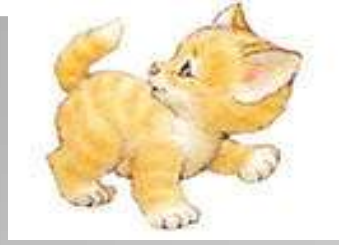
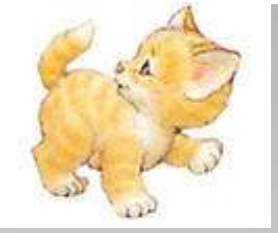
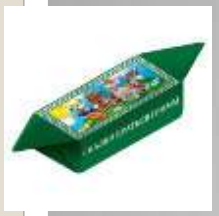
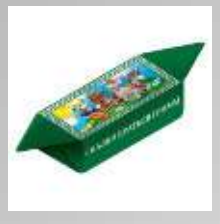
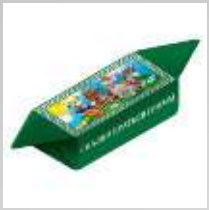
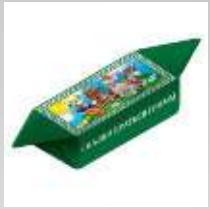
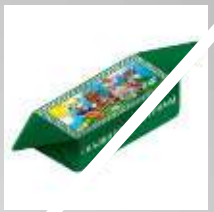
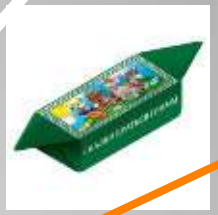
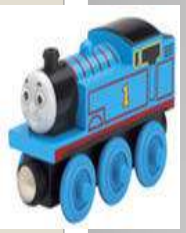
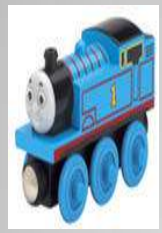
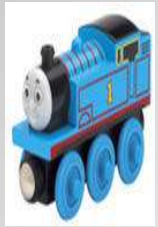
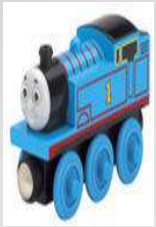
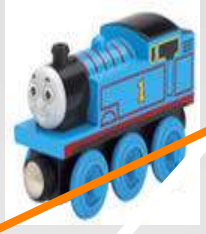
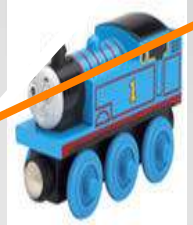

3+3=6

4-2=2

2-1=1

4+2=6

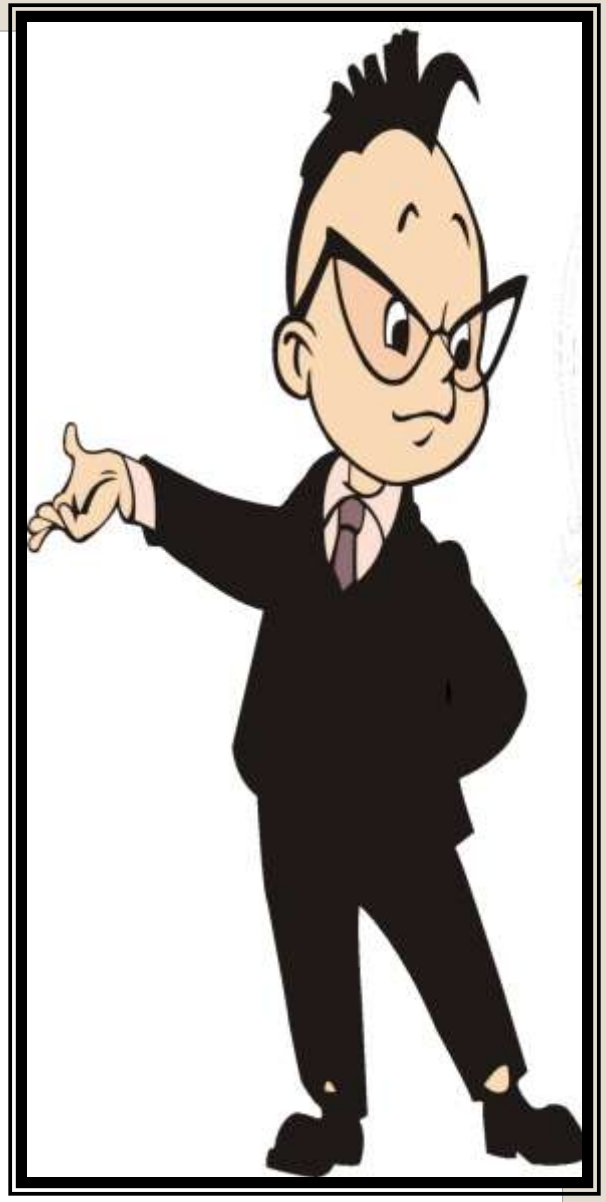

Следующие задание будет сложнее выполнить. Реши задачу.

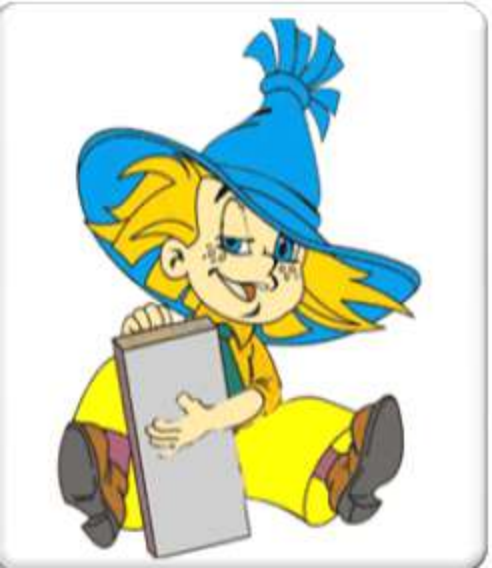

Я совсем не умею решать задачи. Кого мне попросить помочь?

У Вали было 8 конфет. 3 она съела.Сколько конфет осталось?

Было 8 - к.

Съела 3 - к.

Осталось- ? к.

8 - 3 = 5 (к)

Ответ: 5 конфет осталось у Вали.

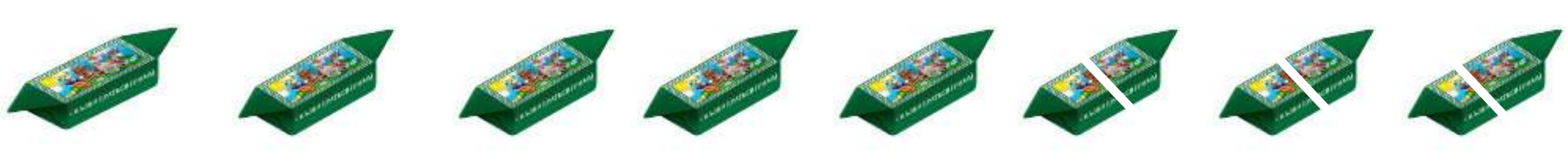

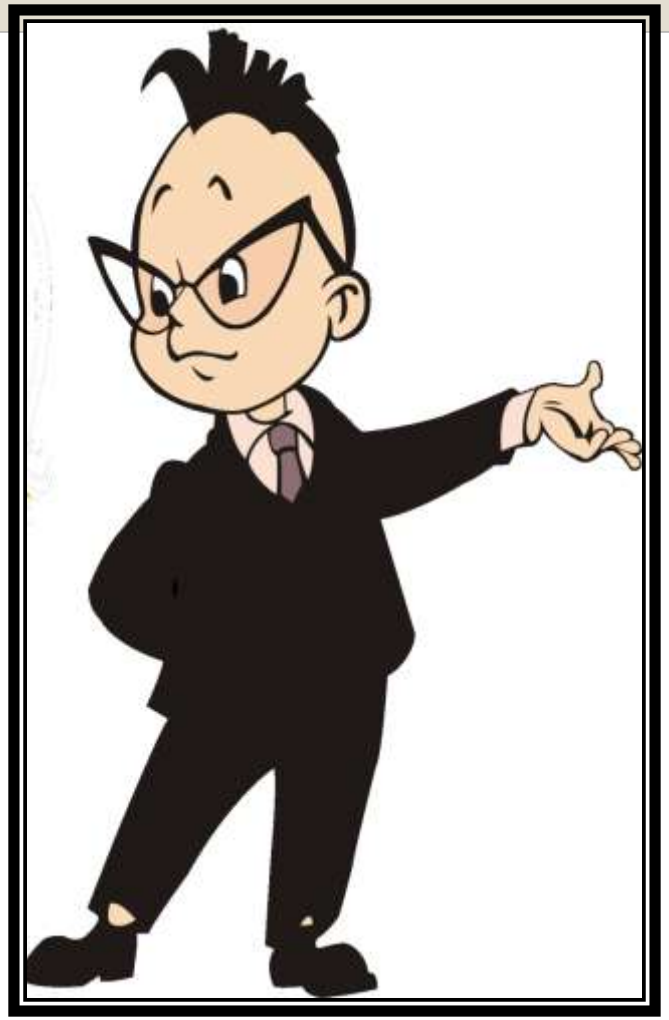

Вот и следующее задание. Назови предметы. Составь из фигур предмет

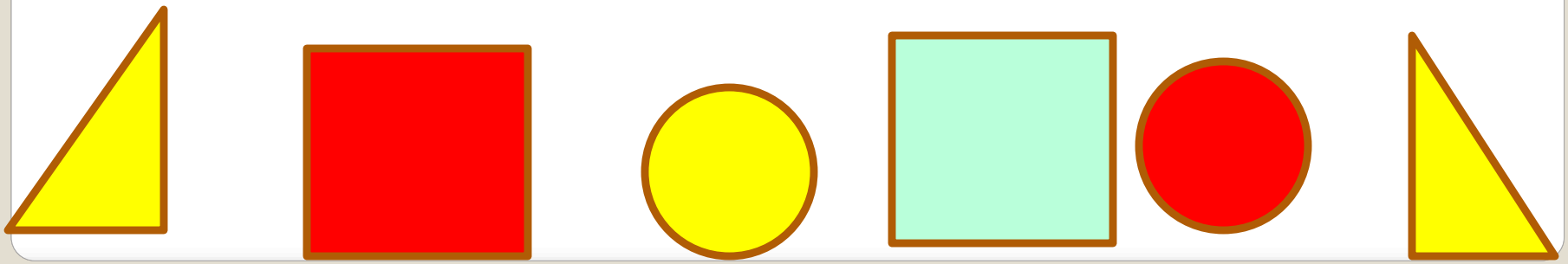

Ура !Ура!
Получилось.

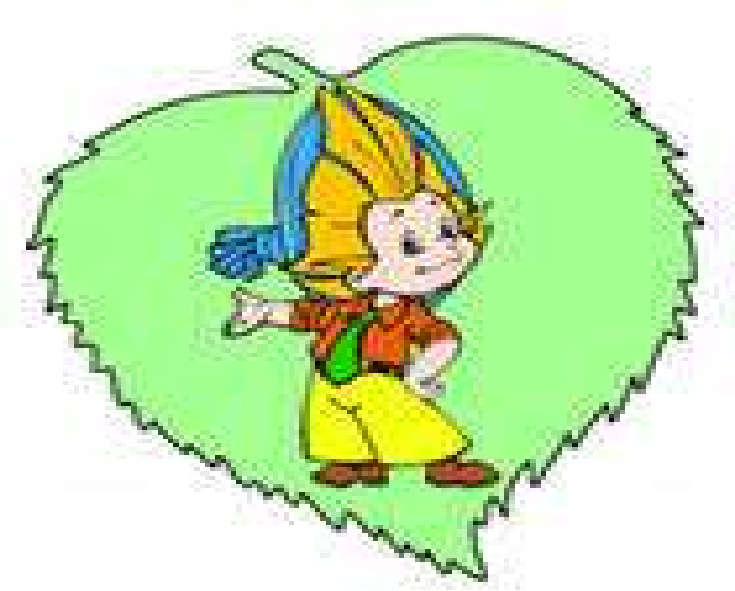

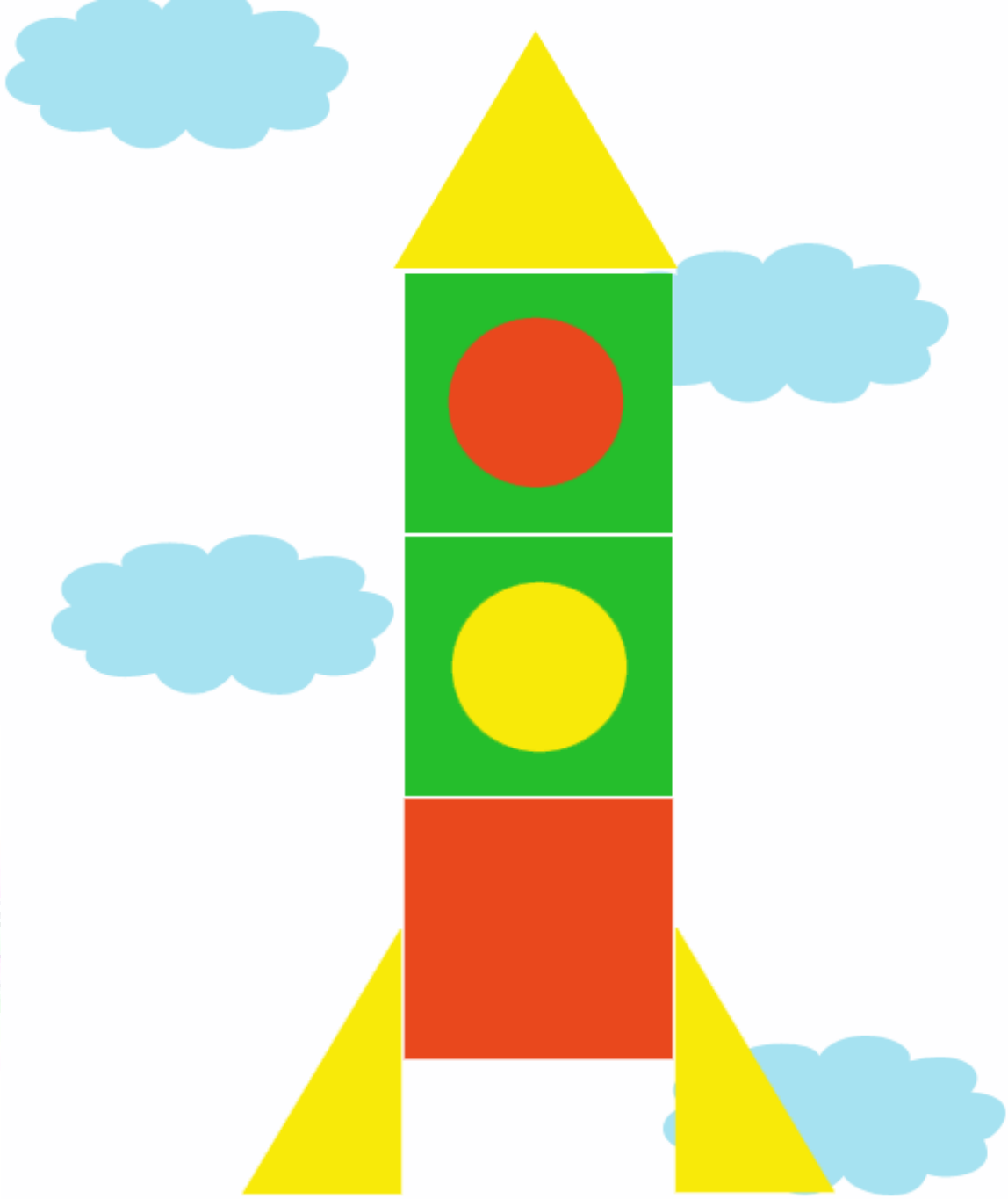

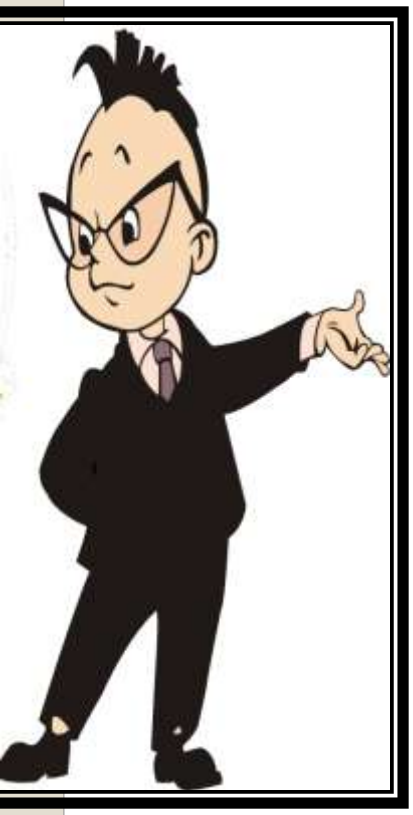

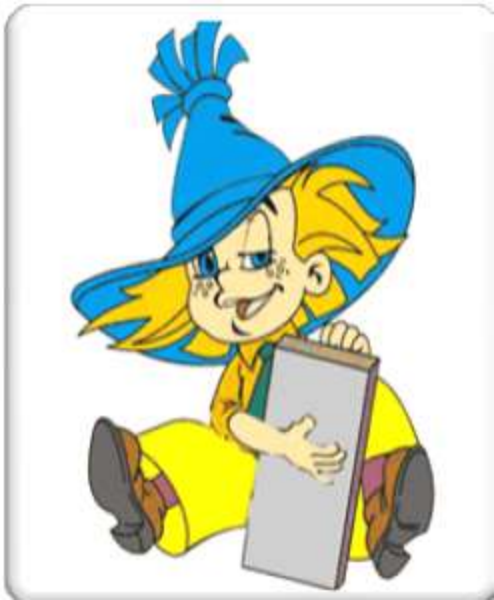

Реши примеры.
Назови все примеры с результатом 6.

6+3= 9	3+4= 7	8-7= 1
9-3= 6	5-3= 2	9+1= 10
7-3= 4	9-4= 5	10-9= 1
6+2= 8	6-2= 4	3+3= 6

Спасибо ребята.
Без вас бы я не справился.

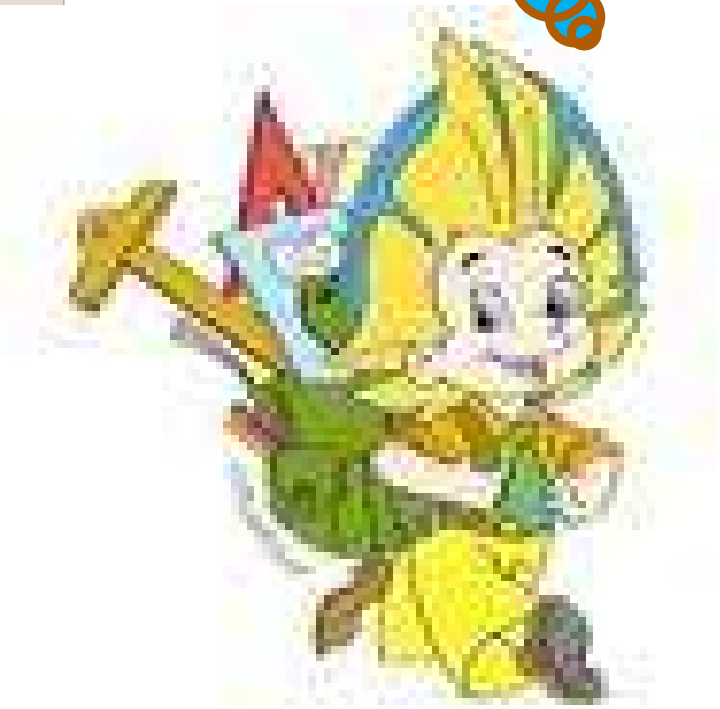

Картинки-
http://images.yandex.ru